سلطنة عمان
وزارة التربية والتعليم

# امتحـان مادة : الدراسات الاجتماعية
# للصف : السابع الأساسي

## للعام الدراسي ١٤٣٨/١٤٣٩هـ - ٢٠١٧/٢٠١٨م
## الدور الأول - الفصل الدراسي الأول

●زمن الامتحان:( ساعة ونصف )●عدد صفحات أسئلة الامتحان: ( ٧ ) صفحات.

●الإجابة في الدفتر نفسه .

| | | | |
|---|---|---|---|
| اسم الطالب | | | |
| المدرسة | | الصف | |

| السؤال | الدرجة | | التوقيع بالاسم | |
|---|---|---|---|---|
| | بالأرقام | بالحروف | المصحح الأول | المصحح الثاني |
| ١ | | | | |
| ٢ | | | | |
| ٣ | | | | |
| ٤ | | | | |
| المجموع | | | جمعه | مراجعة الجمع |
| المجموع الكلي | | | | |

## أجب عن جميع الأسئلة الآتية

**السؤال الأول: ضع دائرة حول رمز الإجابة الصحيحة لكل مفردة من المفردات الآتية:**

١)

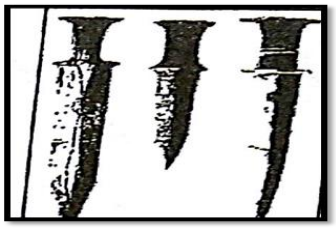

تنتمي نماذج الأسلحة في الشكل المقابل الى العصر :

أ) الحجري
ب) البرونزي
ج) الحديدي
د) عصر ما قبل التاريخ

٢) الحضارة القديمة التي عاصرت حضارة مجان وامتدت على الساحل الغربي للخليج العربي :

أ) دلمون ب ) سومر ج) أكاد د) آشور

٣) بلغ عدد المواليد الأحياء في دولة ما ١١٢٥٠ مولودا في السنة ، وكان إجمالي السكان في منتصف العام ٥٧٩٠٠٠ نسمة ، فأن معدل المواليد بالألف لهذا المجتمع هو :

أ) ١،٨ ب ) ١٨,٤ ج) ١٩,٤ د) ١،٩

٤) زيادة أعداد السكان بصورة كبيرة تفوق الزيادة في الموارد الطبيعية :

أ) النمو السكاني ب) الهجرة ج) الانفجار السكاني د) الزيادة الطبيعية

يتبع /٢

**تابع السؤال الأول:**

**٥)**

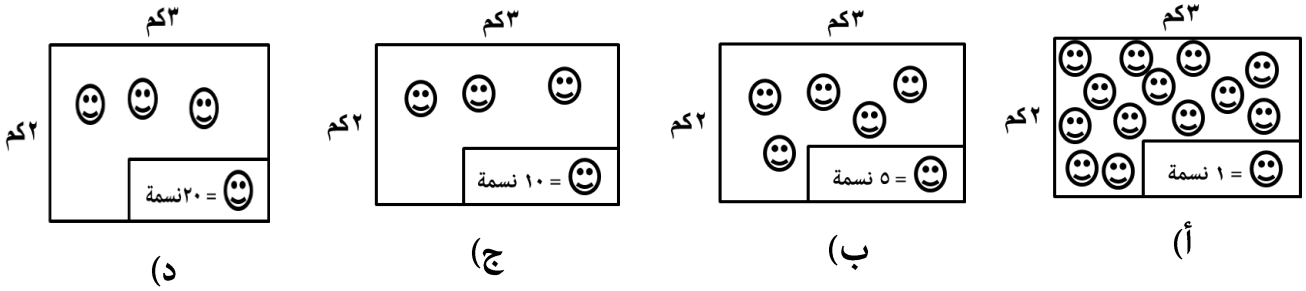

**الشكل الصحيح الذي يعبر عن الكثافة السكانية المرتفعة من بين الأشكال الآتية:**

أ) ب) ج) د)

**٦) المخطط الصحيح لمقومات الصحة الجيدة هو :**

| | | | | | |
|---|---|---|---|---|---|
| أ | تجنب الدهون | ترك الوجبات السريعة | ممارسة الرياضة بانتظام | تجنب المشرو ات الغازية | تجنب التدخين |
| ب | تجنب الدهون | قلة الرياضة | ترك وجبة الإفطار | تناول المشروبات الغازية | الإكثار من الوجبات السريعة |
| ج | تجنب الدهون | الإكثار من الوجبات السريعة | تجنب المشروبات لغازية | تجنب التدخين | قلة الرياضة |
| د | تجنب الدهون | تجنب المشروبات الغازية | الإكثار من التدخين | الإكثار من الوجبا السريعة | قلة الرياضة |

**٧) السبب الرئيسي في زيادة حوادث المرور بسلطنة عمان عام ٢٠٠٩م وفقا للجدول المقابل هو :**

أ) سوء التصرف
ب) الإهمال
ج) التجاوز الخاطئ
د) السرعة

| السبب | عدد الحوادث |
|---|---|
| التجاوز ا خاطئ | ٣٧٤ |
| سوء التصرف | ١٦٣٩ |
| السرعة | ٣٧٤٤ |
| الإهمال | ٦١٥ |

يتبع /٣

**تابع السؤال الأول:**

**٤) من الممتلكات العامة للدولة التي تعد شواهد تاريخية تعمل على تنشيط قطاع السياحة في السلطنة :**

**أ) الشواطئ ب) الرمال ج) الآثار د) المحميات الطبيعية**

---

**السؤال الثاني:**

**١)**

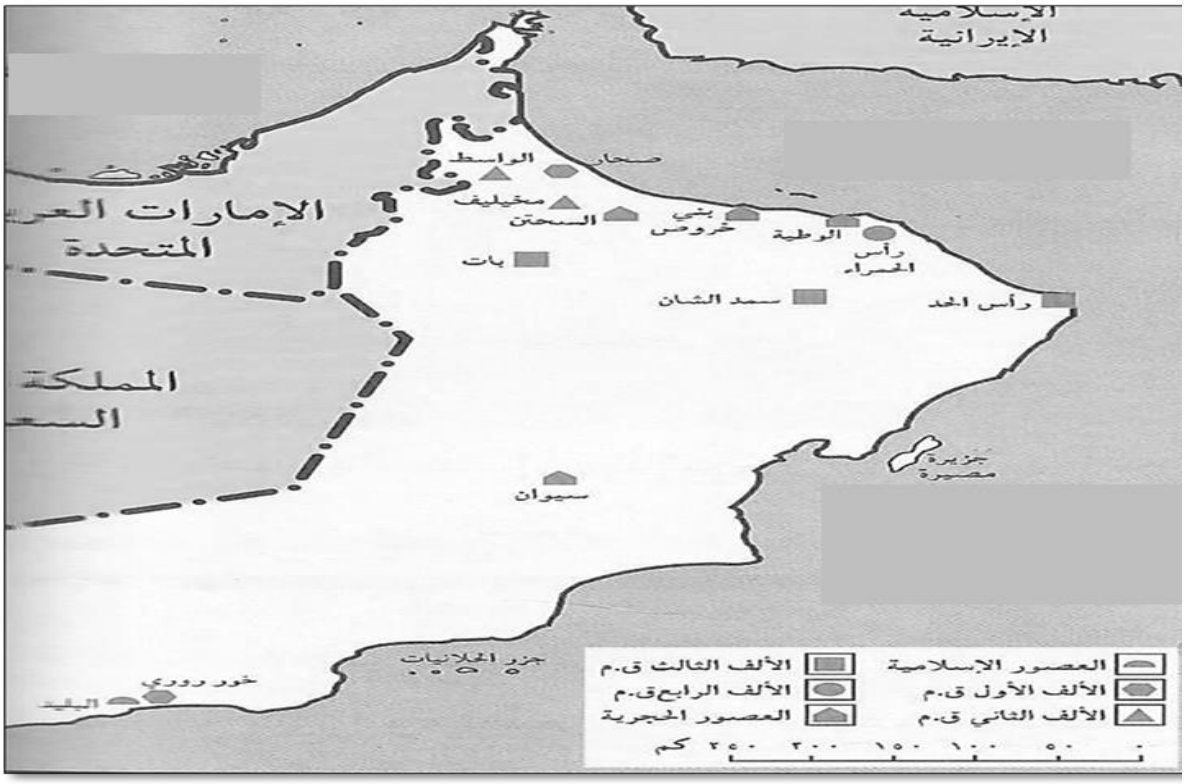

**ادرس الخريطة التي أمامك جيدا ثم أجب على الأسئلة التالية :**

**أ) استخرج من الخريطة موقع أثري واحد يعود للعصور الآتية :**

| العصور التاريخية | المواقع الأثرية |
|---|---|
| الألف الثالث ق .م | ..... |
| العصور الإسلامية | ..... |

يتبع/٤

**تابع : السؤال الثاني :**

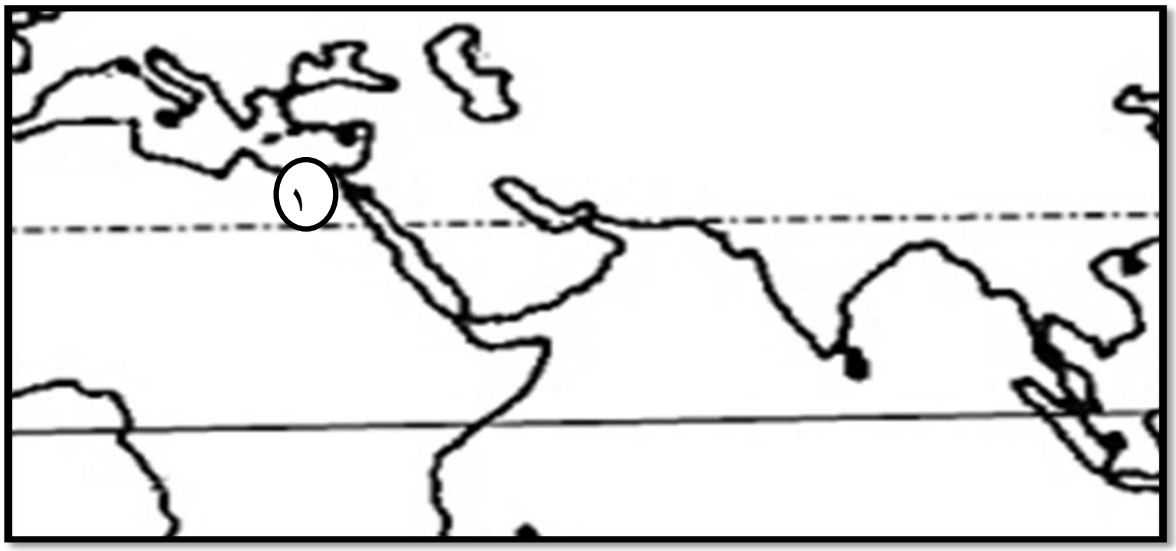

ب) ادرس الخريطة الآتية جيدا ثم أجب عن الأسئلة التي تليها :

١ـ اكتب بحر العرب في موقعه الصحيح على الخريطة .

٢ـ يشير الرقم ( ١ )الى احدى الحضارات القديمة المجاورة لشبه الجزيرة العربية هي ..... ( اكمل )

٢) أـ صنف أفراد الأسرة في الجدول الآتي حسب الفئة العمرية لكل فرد .

| الاسم | العمر | الفئة العمرية |
|---|---|---|
| احمد | ١٣سنة | ..... |
| سالم | ٧٦ سنة | ..... |

ب ـ انسب المكتشفات التالية حسب العصور التاريخية التي ظهرت فيها :
( استخدام الأثاث الخشبي ـ معرفة النقود ـ ممارسة الزراعة )

١. ـ العصر الحجري الحديث ( .....)

٢. ـ العصر البرونزي (.....)

٣. ـ العصر الحديدي ( .....)

**السؤال الثالث :**

**أولا : اكتب بين القوسين المفهوم الصحيح لكل عبارة من العبارات الآتية :**

١. ( .....) العملية الشاملة لحصر الأفراد والتعرف على حالتهم الاقتصادية والاجتماعية في أماكن إقامتهم في دولة ما خلال فترة زمنية محددة ٠
٢. (.....) عدد السنوات المتوقع أن يعيشها الفرد الواحد ٠
٣. (.....) نظام السير على الطرقات سواء للمركبات أم للمشاة .

**ثانيا :**

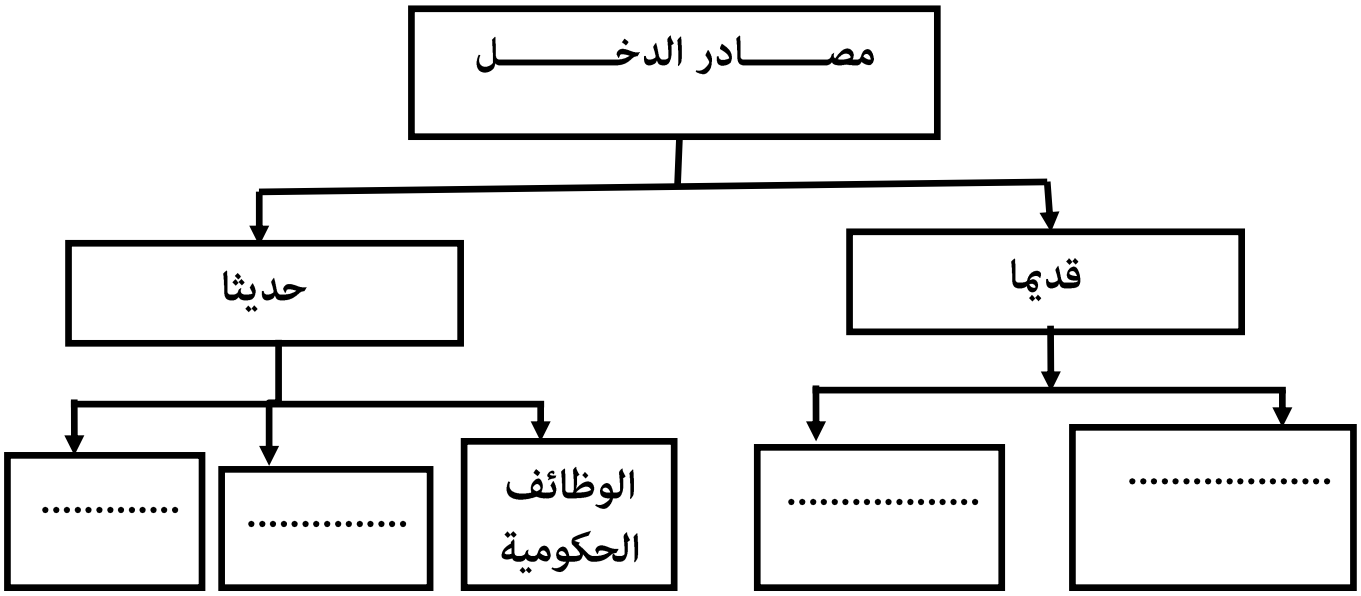

أ) أكمل الخريطة الذهنية التي توضح مصادر الدخل قديما وحديثا باستخدام المفردات الموجودة بين القوسين :

(تربية الحيوانات - الصناعة - الزراعة - الشركات الخاصة)

ب )علل : اهتمام الحكومة بإدارة وتنمية الموارد المائية في السلطنة ؟

.....

.....

**تابع السؤال الثالث :**

**ثالثا : فرق بين المجتمعات الفقيرة والمجتمعات الغنية من حيث :**
**( النمو السكاني )**

| | المجتمعات الفقيرة | المجتمعات الغنية |
|---|---|---|
| النمو السكاني | ..... | ..... |

**السؤال الرابع :**

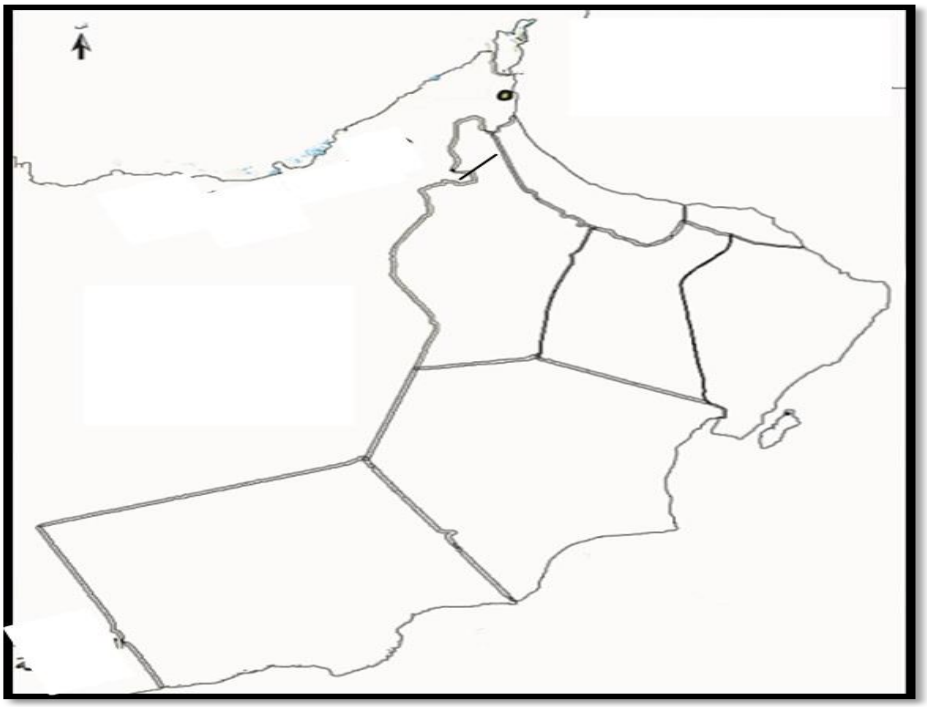

**أولا : ادرس الخريطة التي أمامك ثم اجب عن الأسئلة التالية :**

**أ) ظلل محافظة مسقط في مكانها الصحيح على الخريطة .**

**ب) تعاني محافظة مسقط من ارتفاع الهجرة الداخلة . اقترح حلا واحدا لتقليل الهجرة الداخلة اليها؟**

.....

.....

.....

**تابع السؤال الرابع :**

**ثانيا :**

**أ) بلغ عدد الذكور في مجتمع ما ٦٨٩٠٠ نسمة وبلغ عدد الإناث ٦٥٠٠٠ نسمة في ضوء ذلك ٠ احسب نسبة النوع لهذا المجتمع مع كتابة القانون المستخدم في الحل؟**

.....

.....

.....

.....

.....

.....

.....

**ب) حدد السلوكيات الآتية الى سلوك صحيح وسلوك خاطئ ؟**

**١- التزاحم عند ركوب حافلة المدرسة قبل التوقف الكامل (.....)**

**٢- التوقف عند الحاجة لاستعمال الهاتف النقال (.....)**

**ثالثا :**

**يعمل راشد في مؤسسة ما براتب شهري قدرة ٣٥٠ ريالا عمانيا ، بينما يبلغ ما ينفقه ٤٠٠ ريلا عمانيا ٠**

**أ- ما المشكلة التي يعاني منها راشد ؟**

.....

**ب- اقترح حلا واحدا لمساعدة راشد على زيادة دخله ؟**

.....

.....

**(انتهت الأسئلة مع تمنياتنا للجميع بالتوفيق والنجاح.)**

سلطنة عمان
وزارة التربية والتعليم

# امتحـان مادة : الدراسات الاجتماعية
# للصف : السابع الأساسي

## للعام الدراسي ١٤٣٨/١٤٣٩هـ - ٢٠١٧/٢٠١٨م
## الدور الأول - الفصل الدراسي الأول

●زمن الامتحان:( ساعة ونصف )●عدد صفحات أسئلة الامتحان: ( ٧ ) صفحات.

●الإجابة في الدفتر نفسه .

| | | | |
|---|---|---|---|
| اسم الطالب | | | |
| المدرسة | | الصف | |

| السؤال | الدرجة | | التوقيع بالاسم | |
|---|---|---|---|---|
| | بالأرقام | بالحروف | المصحح الأول | المصحح الثاني |
| ١ | | | | |
| ٢ | | | | |
| ٣ | | | | |
| ٤ | | | | |
| المجموع | | | جمعه | مراجعة الجمع |
| المجموع الكلي | | | | |

## أجب عن جميع الأسئلة الآتية

**السؤال الأول: ضع دائرة حول رمز الإجابة الصحيحة لكل مفردة من المفردات الآتية:**

١)

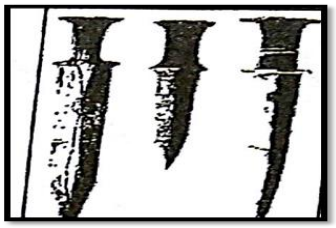

تنتمي نماذج الأسلحة في الشكل المقابل الى العصر :

أ) الحجري
ب) البرونزي
ج) الحديدي
د) عصر ما قبل التاريخ

٢) الحضارة القديمة التي عاصرت حضارة مجان وامتدت على الساحل الغربي للخليج العربي :

أ) دلمون ب ) سومر ج) أكاد د) آشور

٣) بلغ عدد المواليد الأحياء في دولة ما ١١٢٥٠ مولودا في السنة ، وكان إجمالي السكان في منتصف العام ٥٧٩٠٠٠ نسمة ، فأن معدل المواليد بالألف لهذا المجتمع هو :

أ) ١،٨ ب ) ١٨,٤ ج) ١٩,٤ د) ١،٩

٤) زيادة أعداد السكان بصورة كبيرة تفوق الزيادة في الموارد الطبيعية :

أ) النمو السكاني ب) الهجرة ج) الانفجار السكاني د) الزيادة الطبيعية

يتبع /٢

**تابع السؤال الأول:**

**٥)**

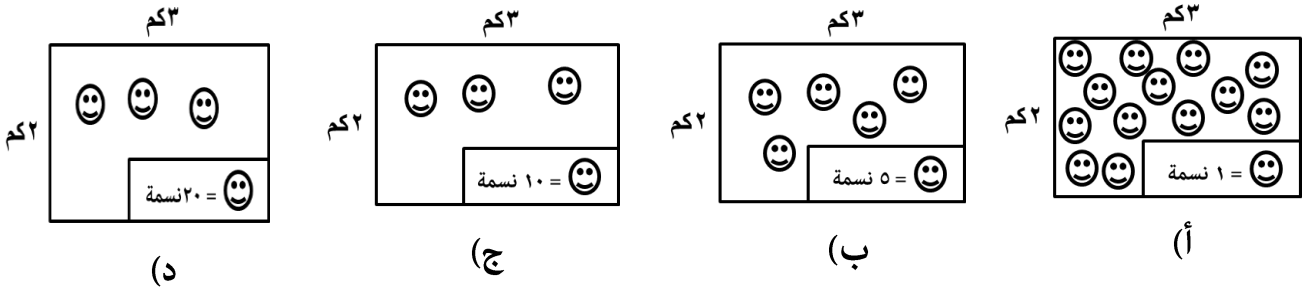

**الشكل الصحيح الذي يعبر عن الكثافة السكانية المرتفعة من بين الأشكال الآتية:**

أ) ب) ج) د)

**٦) المخطط الصحيح لمقومات الصحة الجيدة هو :**

| | | | | | |
|---|---|---|---|---|---|
| أ | تجنب الدهون | ترك الوجبات السريعة | ممارسة الرياضة بانتظام | تجنب المشرو ات الغازية | تجنب التدخين |
| ب | تجنب الدهون | قلة الرياضة | ترك وجبة الإفطار | تناول المشروبات الغازية | الإكثار من الوجبات السريعة |
| ج | تجنب الدهون | الإكثار من الوجبات السريعة | تجنب المشروبات لغازية | تجنب التدخين | قلة الرياضة |
| د | تجنب الدهون | تجنب المشروبات الغازية | الإكثار من التدخين | الإكثار من الوجبا السريعة | قلة الرياضة |

**٧) السبب الرئيسي في زيادة حوادث المرور بسلطنة عمان عام ٢٠٠٩م وفقا للجدول المقابل هو :**

أ) سوء التصرف
ب) الإهمال
ج) التجاوز الخاطئ
د) السرعة

| السبب | عدد الحوادث |
|---|---|
| التجاوز ا خاطئ | ٣٧٤ |
| سوء التصرف | ١٦٣٩ |
| السرعة | ٣٧٤٤ |
| الإهمال | ٦١٥ |

يتبع /٣

**تابع السؤال الأول:**

**٤) من الممتلكات العامة للدولة التي تعد شواهد تاريخية تعمل على تنشيط قطاع السياحة في السلطنة :**

**أ) الشواطئ ب) الرمال ج) الآثار د) المحميات الطبيعية**

---

**السؤال الثاني:**

**١)**

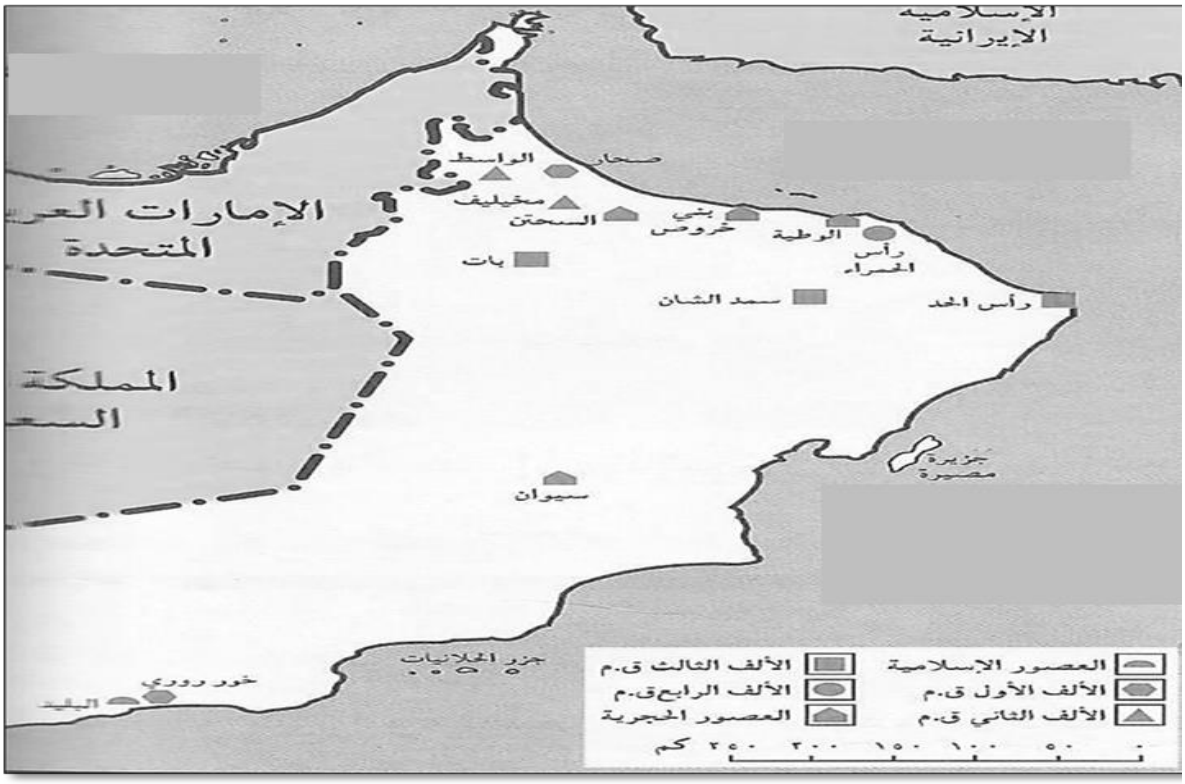

**ادرس الخريطة التي أمامك جيدا ثم أجب على الأسئلة التالية :**

**أ) استخرج من الخريطة موقع أثري واحد يعود للعصور الآتية :**

| العصور التاريخية | المواقع الأثرية |
|---|---|
| الألف الثالث ق .م | ..... |
| العصور الإسلامية | ..... |

يتبع/٤

**تابع : السؤال الثاني :**

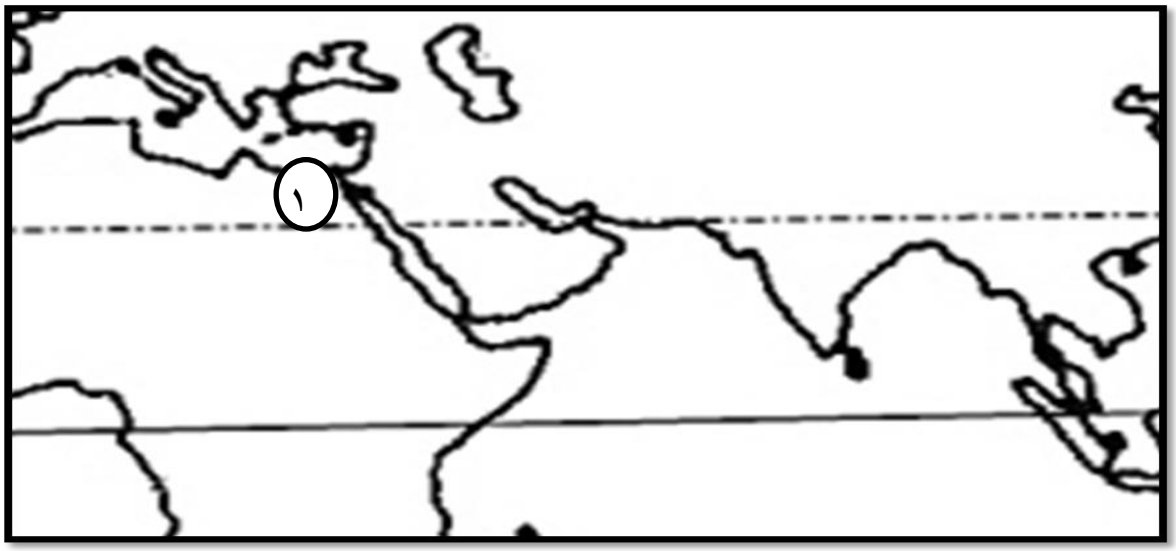

ب) ادرس الخريطة الآتية جيدا ثم أجب عن الأسئلة التي تليها :

١ـ اكتب بحر العرب في موقعه الصحيح على الخريطة .

٢ـ يشير الرقم ( ١ )الى احدى الحضارات القديمة المجاورة لشبه الجزيرة العربية هي ..... ( اكمل )

٢) أـ صنف أفراد الأسرة في الجدول الآتي حسب الفئة العمرية لكل فرد .

| الاسم | العمر | الفئة العمرية |
|---|---|---|
| احمد | ١٣سنة | ..... |
| سالم | ٧٦ سنة | ..... |

ب ـ انسب المكتشفات التالية حسب العصور التاريخية التي ظهرت فيها :
( استخدام الأثاث الخشبي ـ معرفة النقود ـ ممارسة الزراعة )

١. ـ العصر الحجري الحديث ( .....)

٢. ـ العصر البرونزي (.....)

٣. ـ العصر الحديدي ( .....)

**السؤال الثالث :**

**أولا : اكتب بين القوسين المفهوم الصحيح لكل عبارة من العبارات الآتية :**

١. ( .....) العملية الشاملة لحصر الأفراد والتعرف على حالتهم الاقتصادية والاجتماعية في أماكن إقامتهم في دولة ما خلال فترة زمنية محددة ٠
٢. (.....) عدد السنوات المتوقع أن يعيشها الفرد الواحد ٠
٣. (.....) نظام السير على الطرقات سواء للمركبات أم للمشاة .

**ثانيا :**

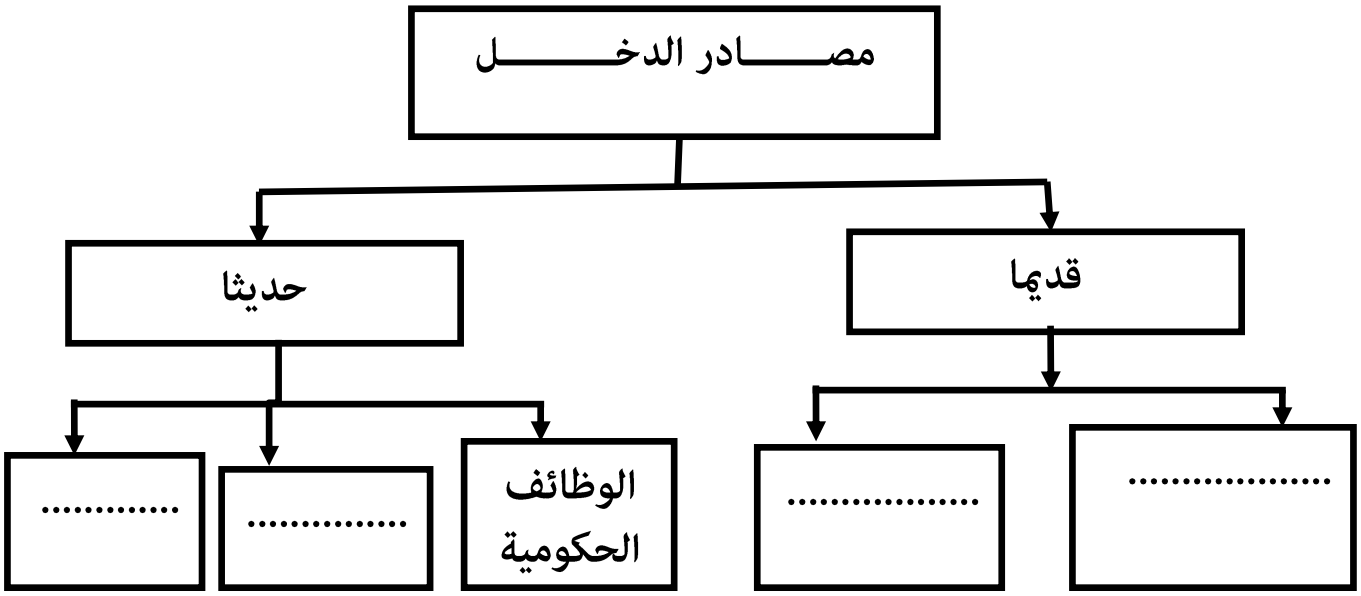

أ) أكمل الخريطة الذهنية التي توضح مصادر الدخل قديما وحديثا باستخدام المفردات الموجودة بين القوسين :

(تربية الحيوانات - الصناعة - الزراعة - الشركات الخاصة)

ب )علل : اهتمام الحكومة بإدارة وتنمية الموارد المائية في السلطنة ؟

.....

.....

**تابع السؤال الثالث :**

**ثالثا : فرق بين المجتمعات الفقيرة والمجتمعات الغنية من حيث :**
**( النمو السكاني )**

| | المجتمعات الفقيرة | المجتمعات الغنية |
|---|---|---|
| النمو السكاني | ..... | ..... |

**السؤال الرابع :**

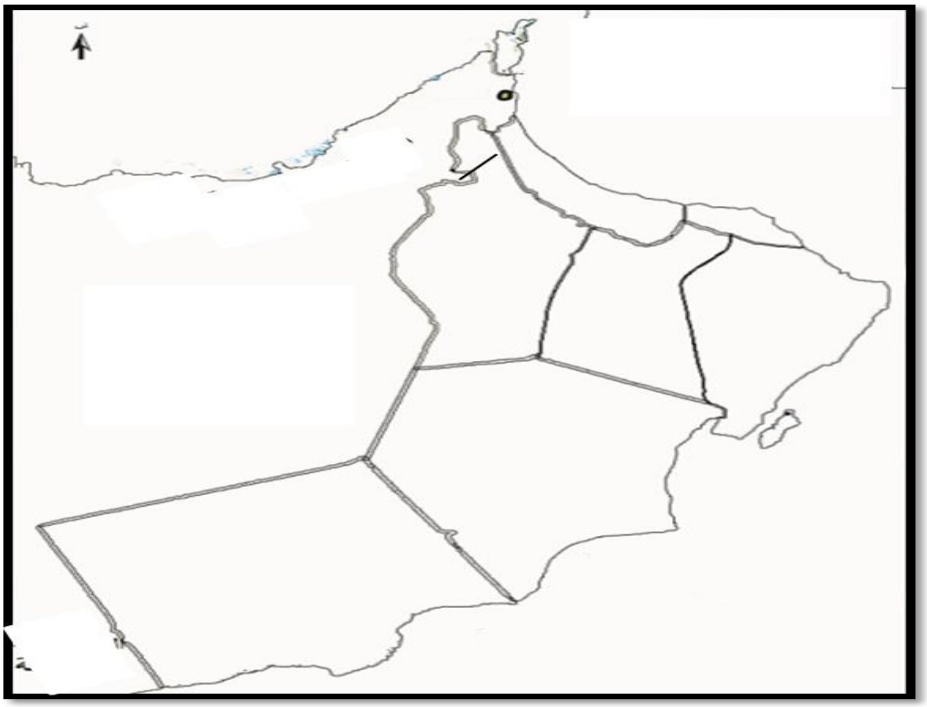

**أولا : ادرس الخريطة التي أمامك ثم اجب عن الأسئلة التالية :**

**أ) ظلل محافظة مسقط في مكانها الصحيح على الخريطة .**

**ب) تعاني محافظة مسقط من ارتفاع الهجرة الداخلة . اقترح حلا واحدا لتقليل الهجرة الداخلة اليها؟**

.....

.....

.....

**تابع السؤال الرابع :**

**ثانيا :**

**أ) بلغ عدد الذكور في مجتمع ما ٦٨٩٠٠ نسمة وبلغ عدد الإناث ٦٥٠٠٠ نسمة في ضوء ذلك ٠ احسب نسبة النوع لهذا المجتمع مع كتابة القانون المستخدم في الحل؟**

.....

.....

.....

.....

.....

.....

.....

**ب) حدد السلوكيات الآتية الى سلوك صحيح وسلوك خاطئ ؟**

**١- التزاحم عند ركوب حافلة المدرسة قبل التوقف الكامل (.....)**

**٢- التوقف عند الحاجة لاستعمال الهاتف النقال (.....)**

**ثالثا :**

**يعمل راشد في مؤسسة ما براتب شهري قدرة ٣٥٠ ريالا عمانيا ، بينما يبلغ ما ينفقه ٤٠٠ ريلا عمانيا ٠**

**أ- ما المشكلة التي يعاني منها راشد ؟**

.....

**ب- اقترح حلا واحدا لمساعدة راشد على زيادة دخله ؟**

.....

.....

**(انتهت الأسئلة مع تمنياتنا للجميع بالتوفيق والنجاح.)**